Wie viel wurde gewürfelt? (ein Würfel)

Mengen

1.

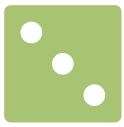

5 2 6 3

2.

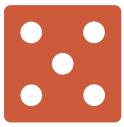

8 6 2 5

3.

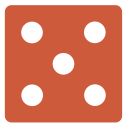

6 7 8 5

4.

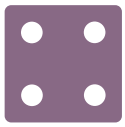

3 4 2 7

5.

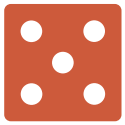

5 8 3 4

6.

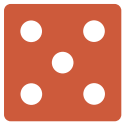

8 5 3 4

7.

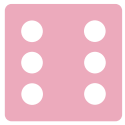

8 7 6 3

8.

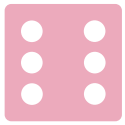

8 7 6 9

9.

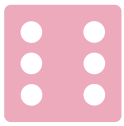

9 7 6 8

10.

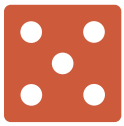

7 2 5 6

11.

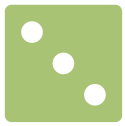

3 2 4 6

12.

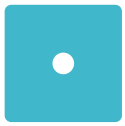

1 3 4 2

13.

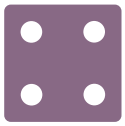

1 7 4 6

14.

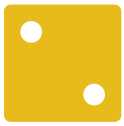

4 3 2 1

15.

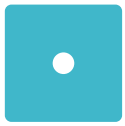

2 3 4 1

16.

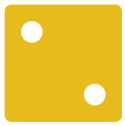

5 4 3 2

Wie viel wurde gewürfelt? (ein Würfel) | ANTWORTEN

Mengen

1.

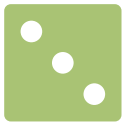

5 2 6 **3**

2.

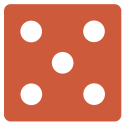

8 6 2 **5**

3.

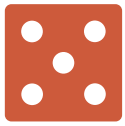

6 7 8 **5**

4.

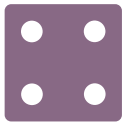

3 **4** 2 7

5.

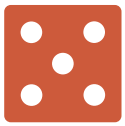

5 8 3 4

6.

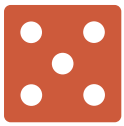

8 **5** 3 4

7.

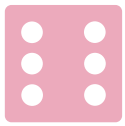

8 7 **6** 3

8.

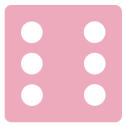

8 7 **6** 9

9.

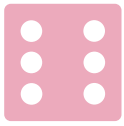

9 7 **6** 8

10.

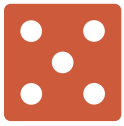

7 2 **5** 6

11.

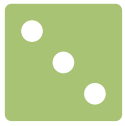

3 2 4 6

12.

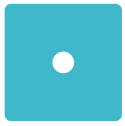

1 3 4 2

13.

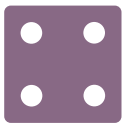

1 7 **4** 6

14.

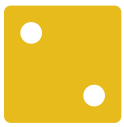

4 3 **2** 1

15.

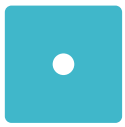

2 3 4 **1**

16.

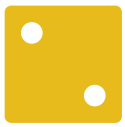

5 4 3 **2**