Wie viel wurde gewürfelt? (ein Würfel)

Mengen

1.
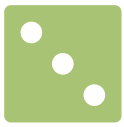

2.
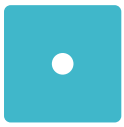

3.
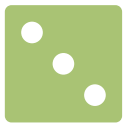

4.
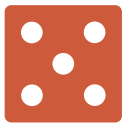

5.
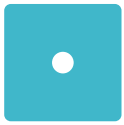

6.
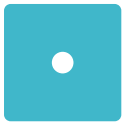

7.
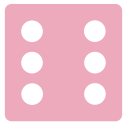

8.
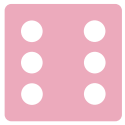

9.
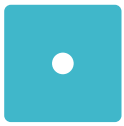

10.
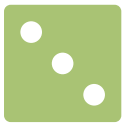

11.
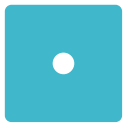

12.
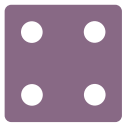

13.
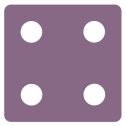

14.
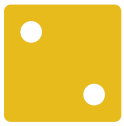

15.
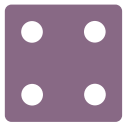

16.
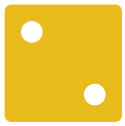

Wie viel wurde gewürfelt? (ein Würfel) | ANTWORTEN

Mengen

1.
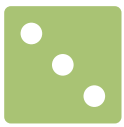
3

2.
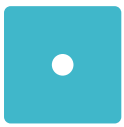
1

3.
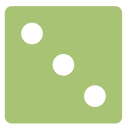
3

4.
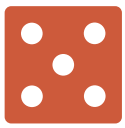
5

5.
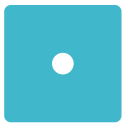
1

6.
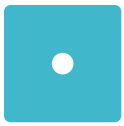
1

7.
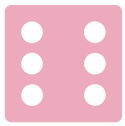
6

8.
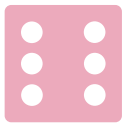
6

9.
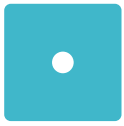
1

10.
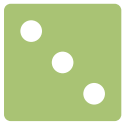
3

11.
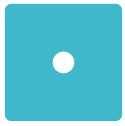
1

12.
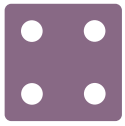
4

13.
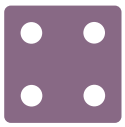
4

14.
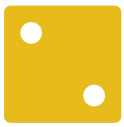
2

15.
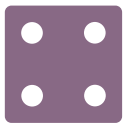
4

16.
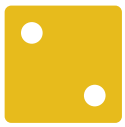
2